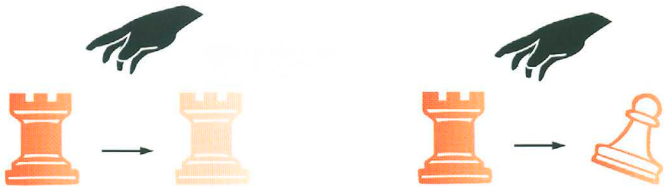

Zeichne mit dem ⟶ ein, wie der ziehen oder schlagen kann.

Turm

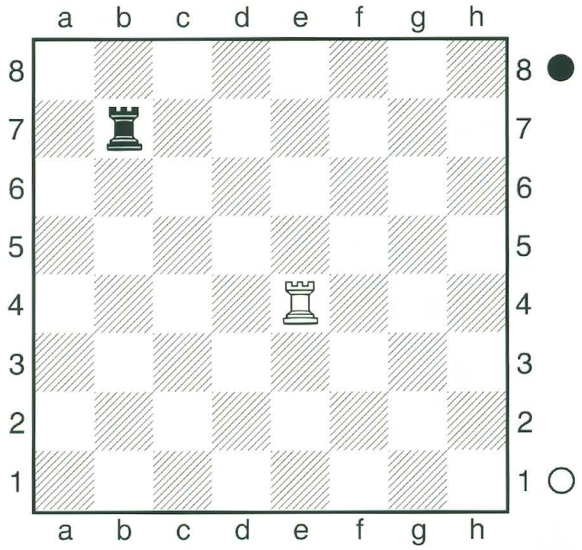

Turm und eigene Steine

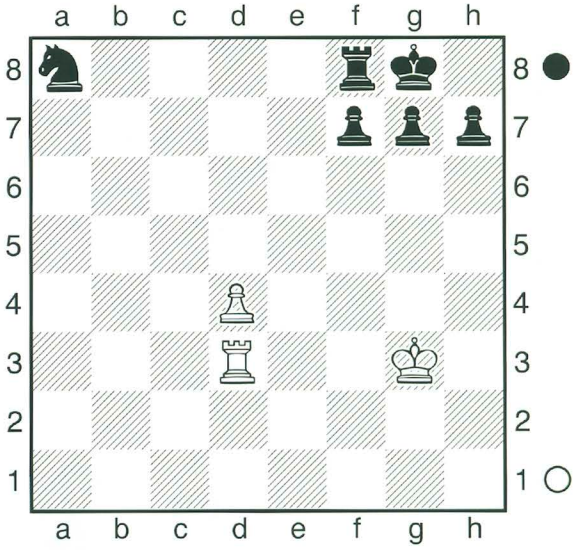

Der Turm schlägt!

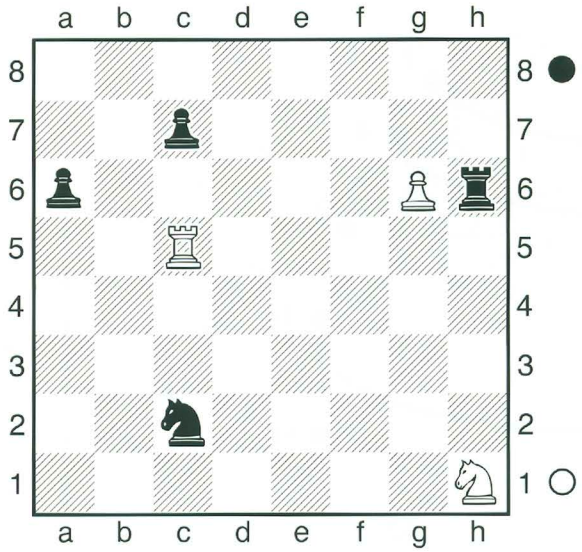

Wie kommt der Turm zum ☺?

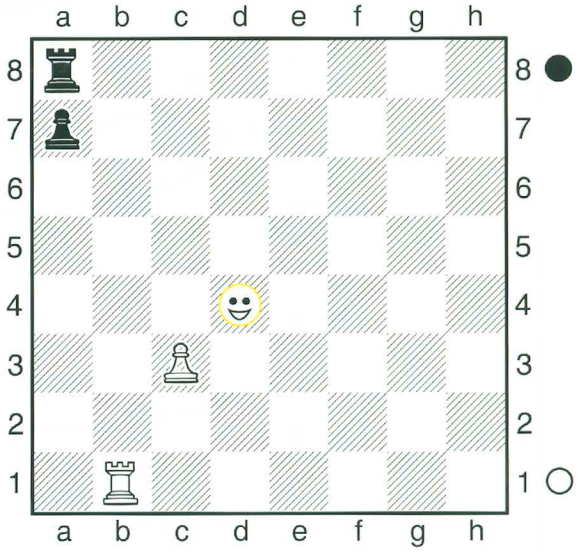

ZIEHEN UND SCHLAGEN DER FIGUREN

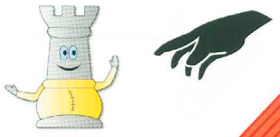

Zeichne die Zahlenfolge von 1 - 25 nach !

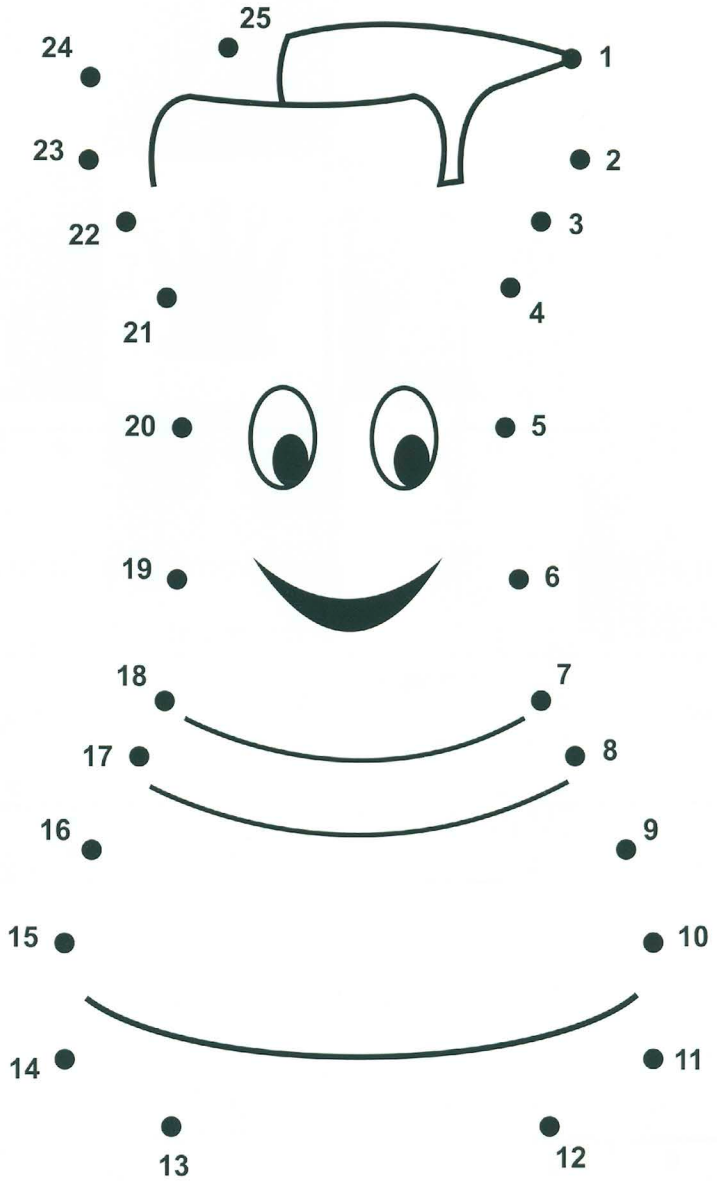

ZEICHNEN NACH ZAHLEN

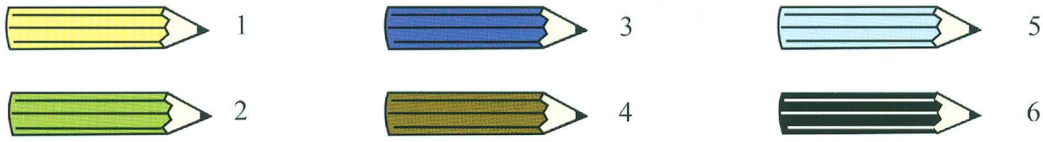

Male alle Felder mit der entsprechenden Farbe aus !

MALEN NACH ZAHLEN

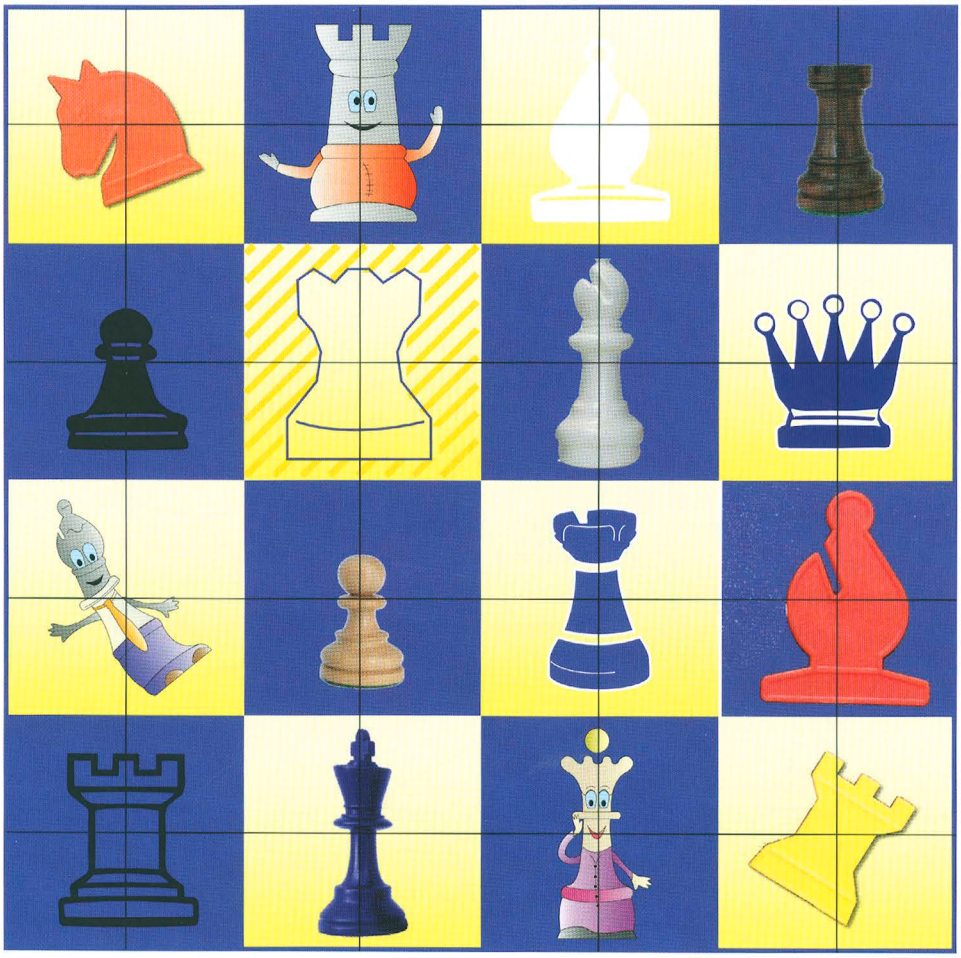

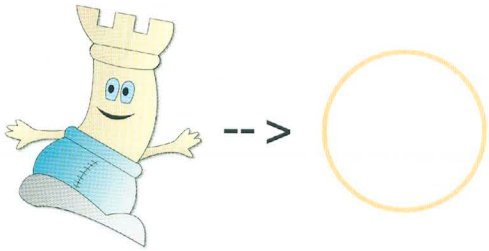

Wie viele Türme hast du gefunden ?

SUCHBILDER